Feuille 1 Fractions EXERCICES

1

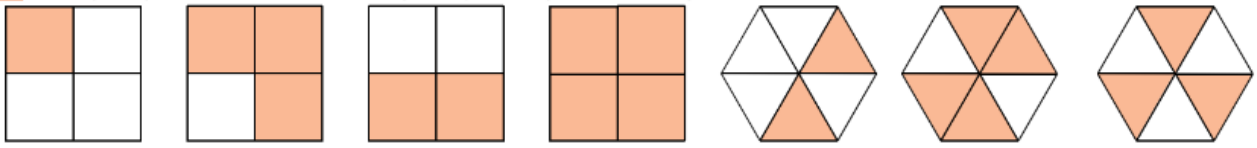

Indique quelle fraction de chaque figure représente la partie colorée.

a. ..... b. ..... c. ..... d. ..... e. ..... f. ..... g. .....

2

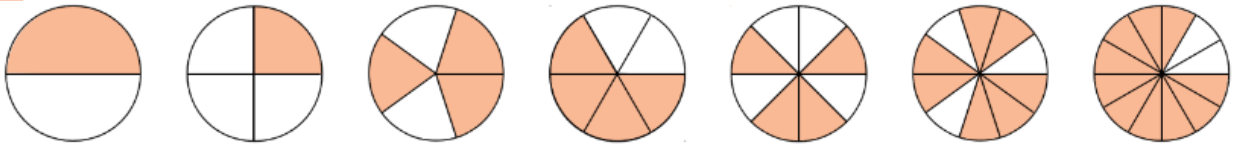

Indique quelle fraction de chaque disque représente la partie colorée.

a. ..... b. ..... c. ..... d. ..... e. ..... f. ..... g. .....

3

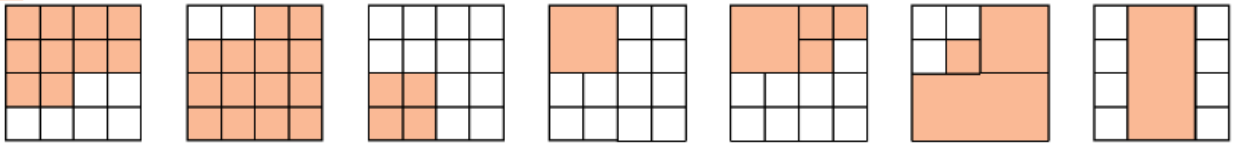

Indique quelle fraction de chaque carré représente la partie colorée.

a. ..... b. ..... c. ..... d. ..... e. ..... f. ..... g. .....

4

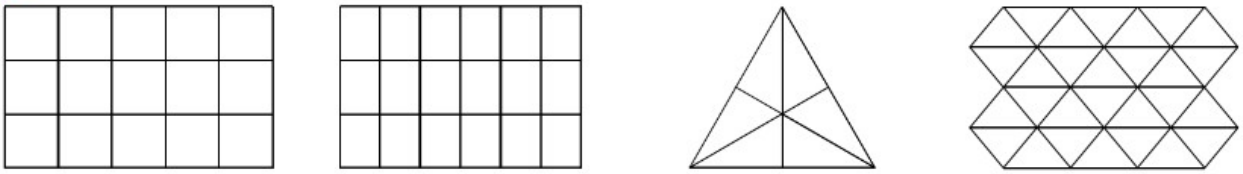

Colorie la fraction de chaque figure qui est indiquée.

a. $\frac{1}{5}$ b. $\frac{2}{3}$ c. $\frac{1}{3}$ d. $\frac{3}{7}$

5

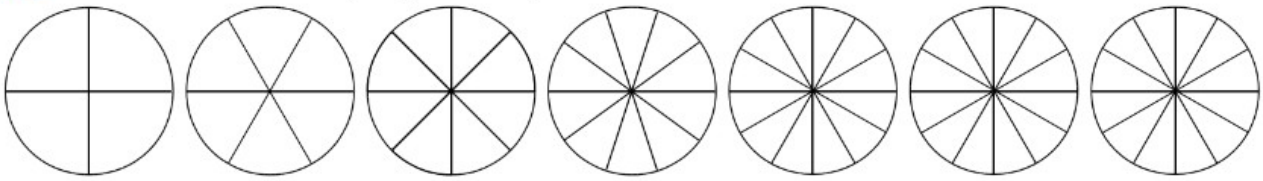

Colorie la fraction du disque qui est indiquée.

a. $\frac{1}{2}$ b. $\frac{2}{3}$ c. $\frac{3}{4}$ d. $\frac{4}{5}$ e. $\frac{1}{3}$ f. $\frac{4}{4}$ g. $\frac{5}{6}$

6 Colorie les trois quarts de la surface de chaque figure.

a.

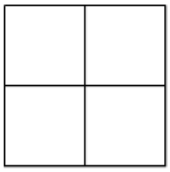

b.

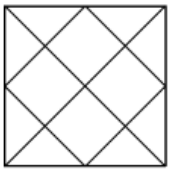

c.

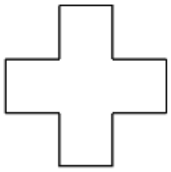

d.

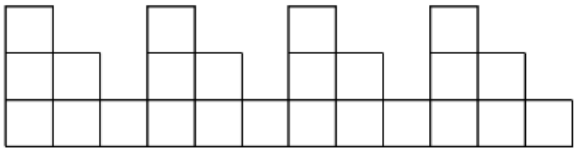

e.

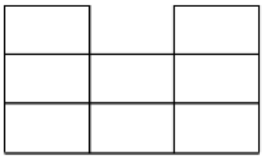

f.

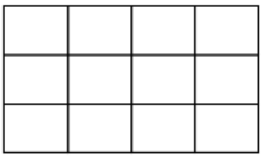

7

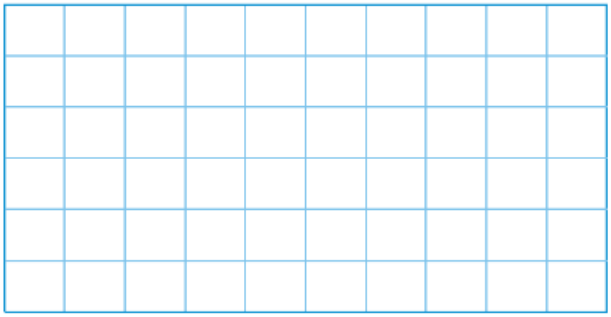

Colorie...

a. en vert, le tiers du rectangle ci-dessous ;
b. en bleu, les deux cinquièmes de ce qui reste ;
c. en gris, la moitié de ce qui reste ;
d. en rouge, les trois quarts de ce qui reste.

e. Quelle fraction du rectangle n'est pas coloriée ?

.....